Groß und klein

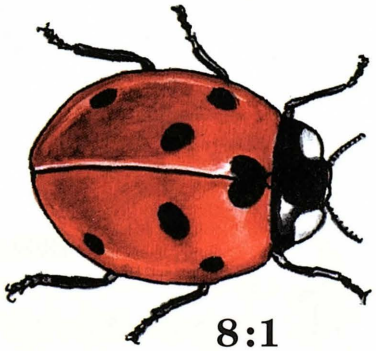

8:1

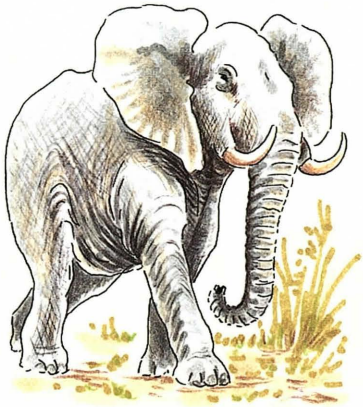

1:100

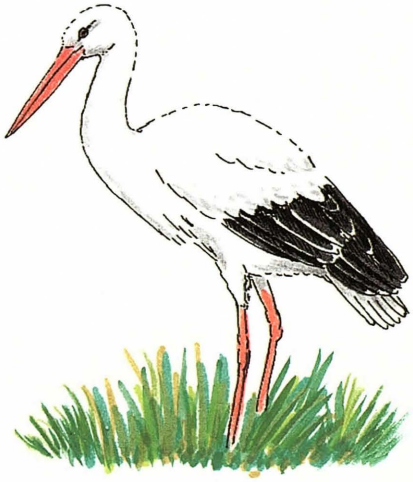

1:12

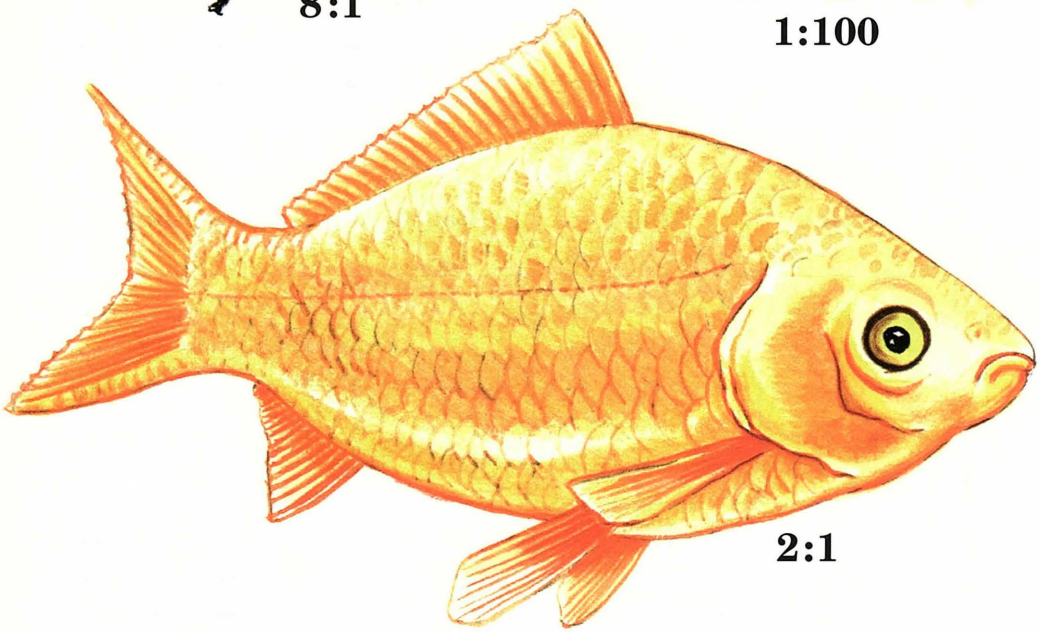

2:1

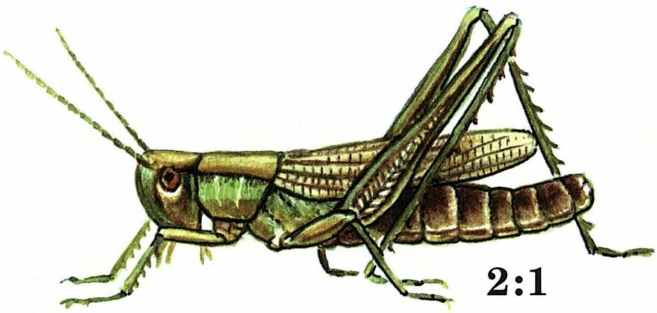

2:1

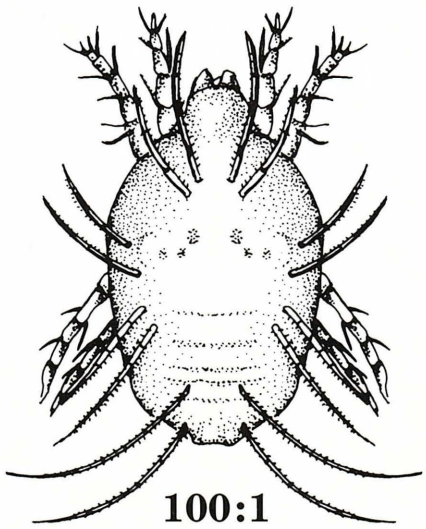

100:1

38 ***Groß und klein***

Hier siehst du einige Tiere in verschiedenen Maßstäben dargestellt.

a) Schätze die wirkliche Größe dieser Tiere.

b) Berechne ihre wirkliche Größe, indem du den angegebenen Maßstab verwendest.

c) Wie gut waren deine Schätzungen?